Retire o clipe para ver a questão

Carta-questão

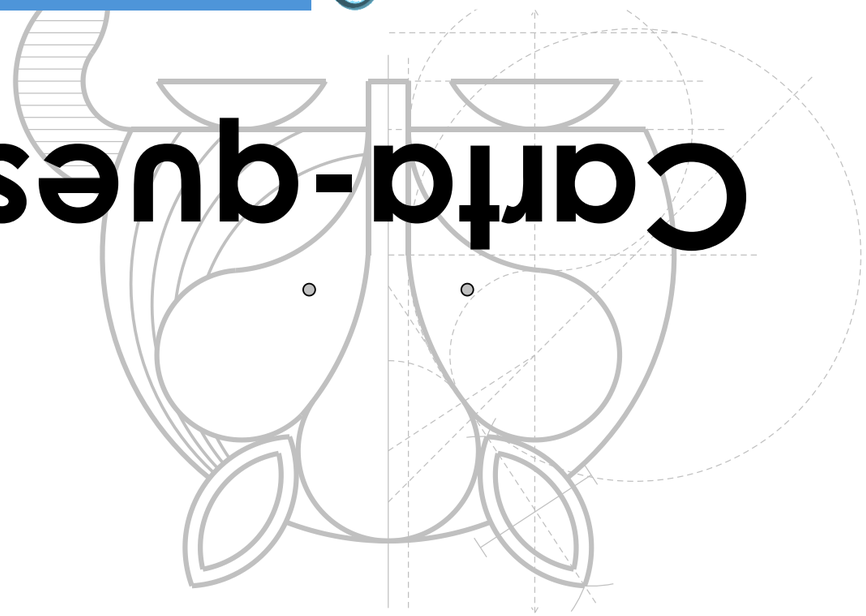

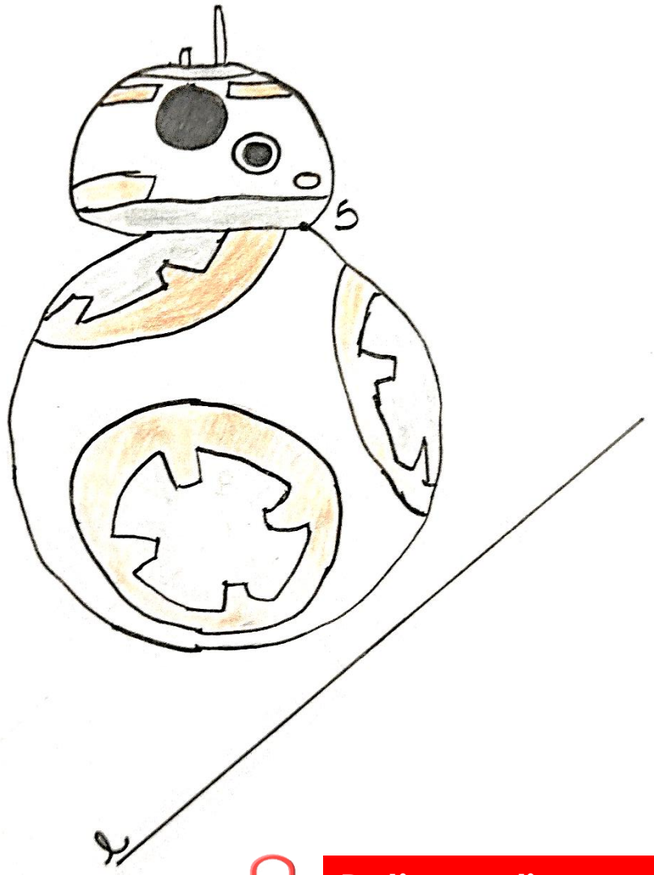

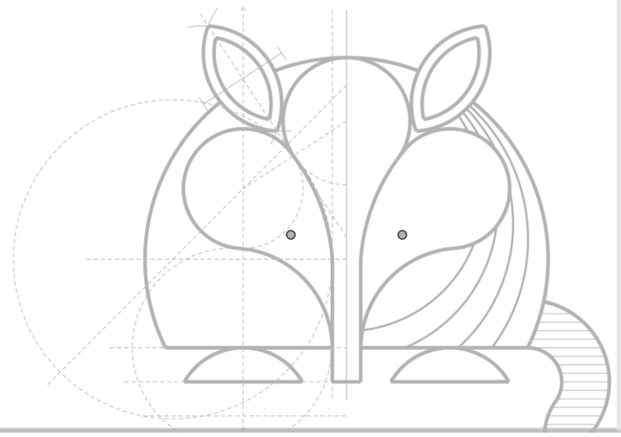

O robô BB-8 estava voltando para sua nave quando uma de suas peças parou de funcionar. Ajude REY SKYWALKER a consertá-lo, localizando a peça defeituosa (ponto B) sabendo que está a 5,5 cm do ponto S e a 3 cm da reta l:

Retire o clipe para ver o gabarito

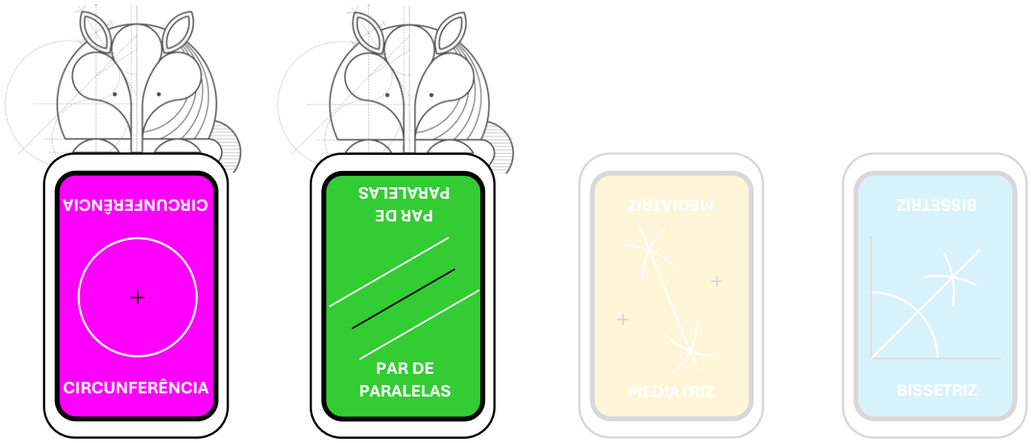

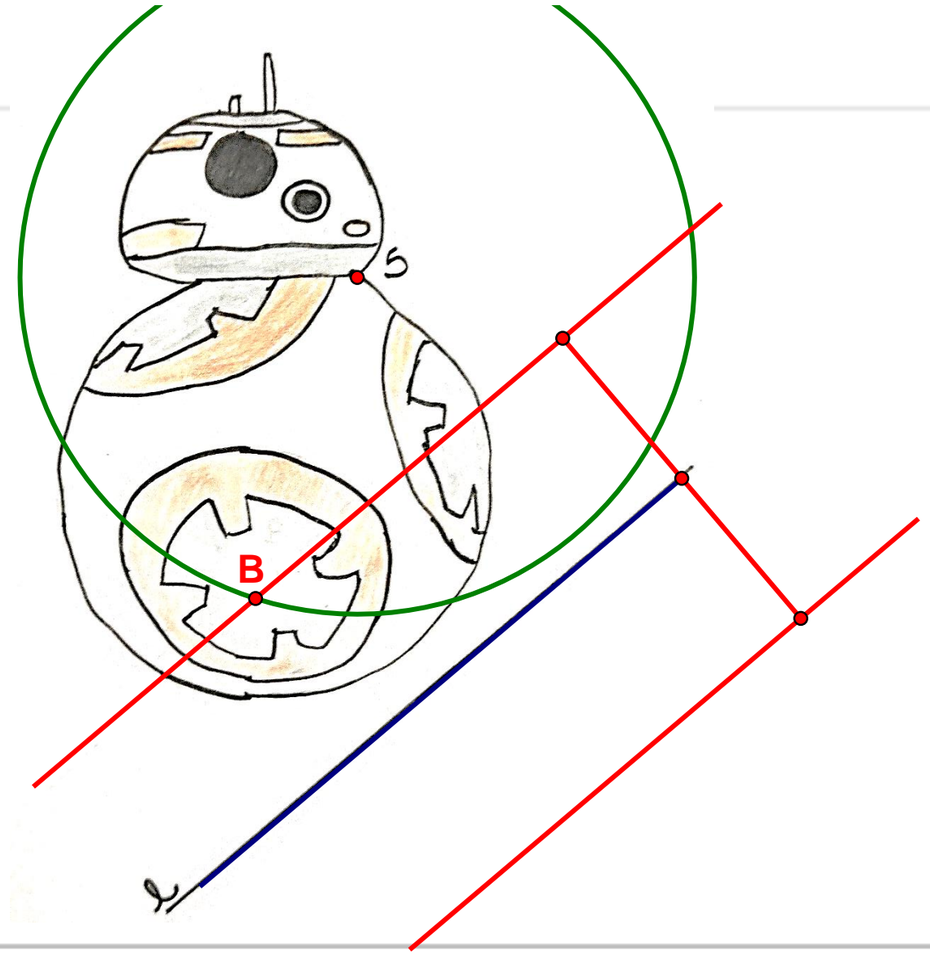

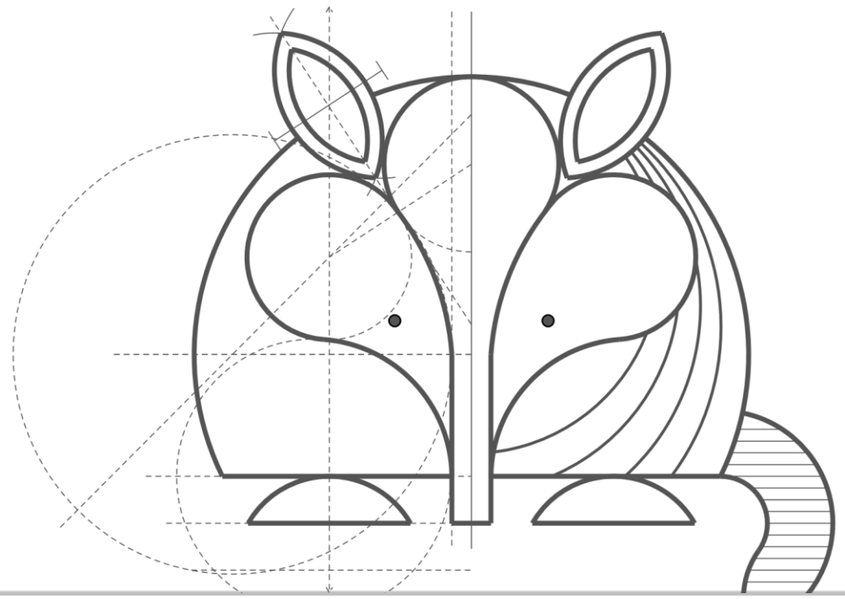

O robô BB-8 estava voltando para sua nave quando uma de suas peças parou de funcionar. Ajude REY SKYWALKER a consertá-lo, localizando a peça defeituosa (ponto B) sabendo que está a 5,5 cm do ponto S e a 3 cm da reta l: